Vervollständige die geometrischen Figuren und benenne alle Eckpunkte und Mittelpunkte!

Kreise	Dreiecke	Rechtecke	Quadrate
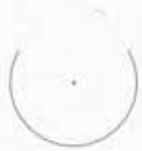	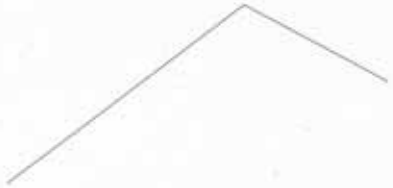	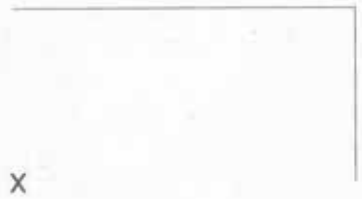	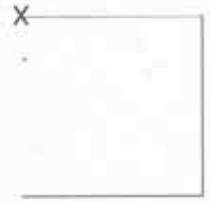
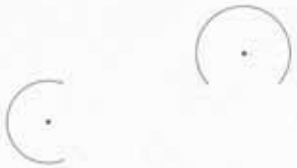	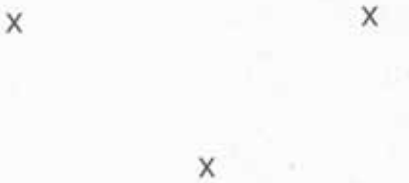	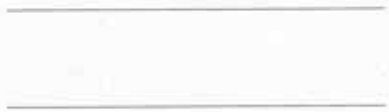	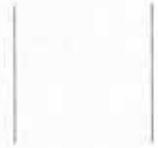
	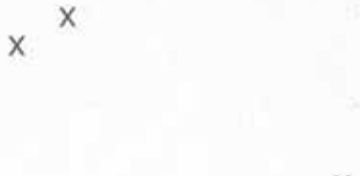	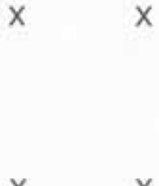	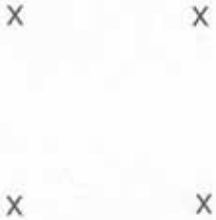
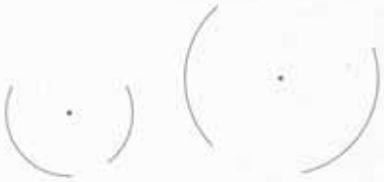	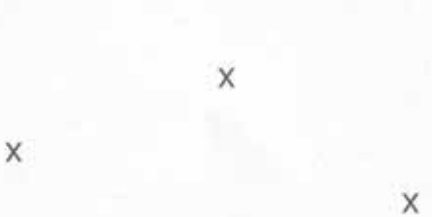	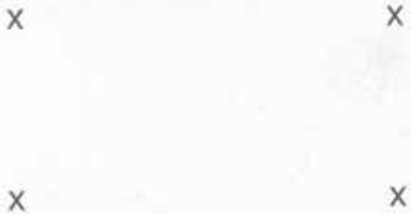	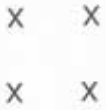

Kontrollblatt

Kreise	Dreiecke	Rechtecke	Quadrate
A	C, B, A	S, V, T, U	I, L, J, K
B, L	E, G, F	Z, B, Y, W	M, P, N, O
J	L, H, K	D, C, A, B	E, H, F, G
Z, K	R, M, P	E, H, F, G	Q, P, Y, Z